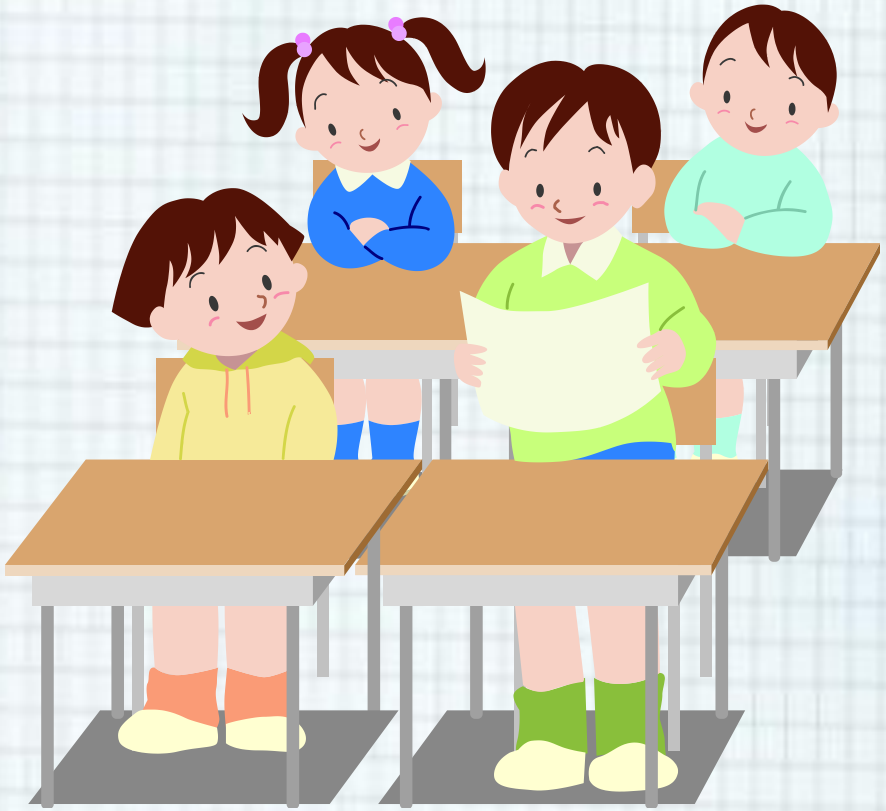

Устный счёт:

16 - 10 =6	и
8 +20=28	е
15 +10=25	м
18- 8 =10	п
16+10= 26	е
20-10-10= 0	т
5+5+5= 15	р
4+4+4+4= 16	р

периметр

Геометрический материал:

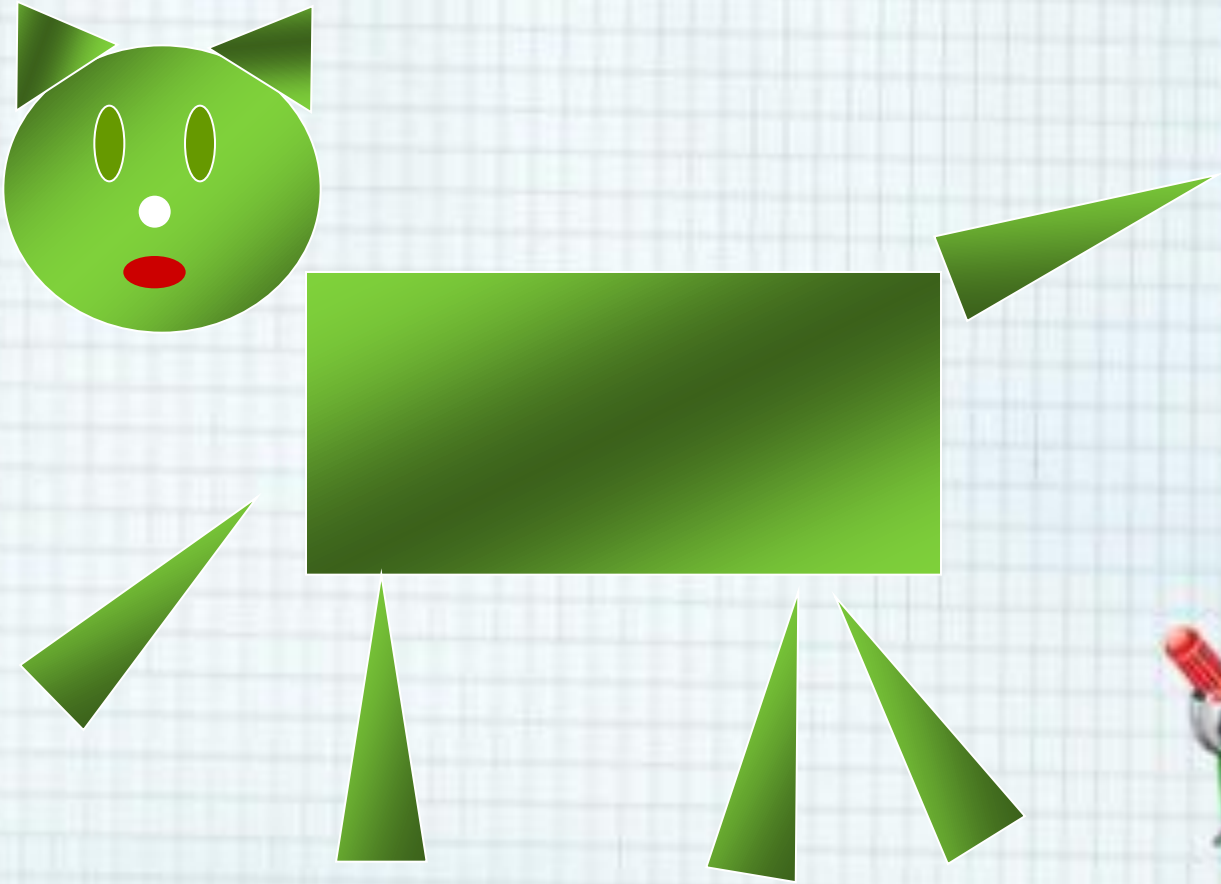

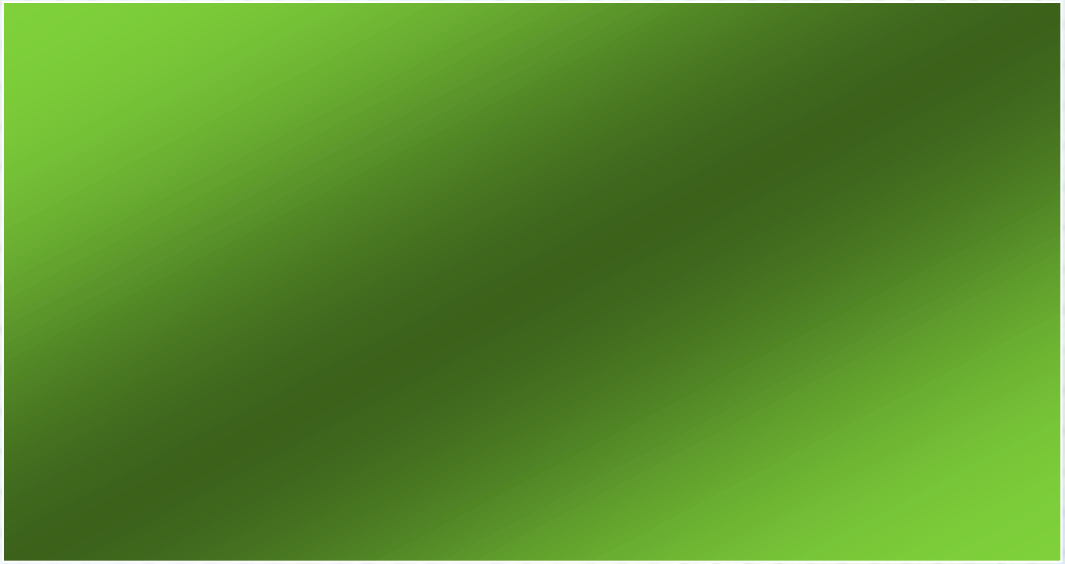

Тема урока:

Упражнение в вычислении периметра прямоугольника

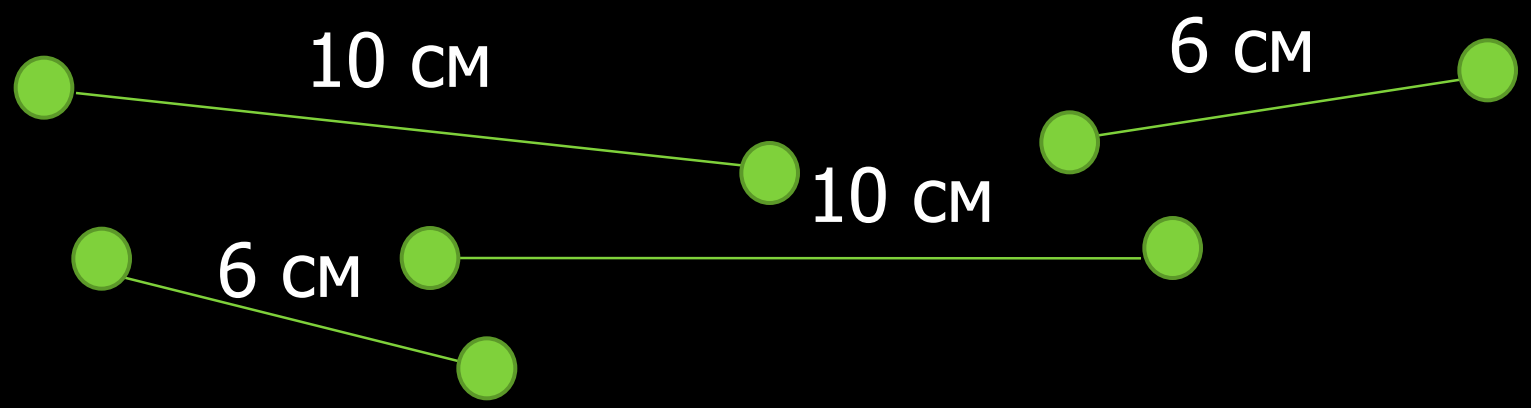
10 см
6 см
10 см
6 см

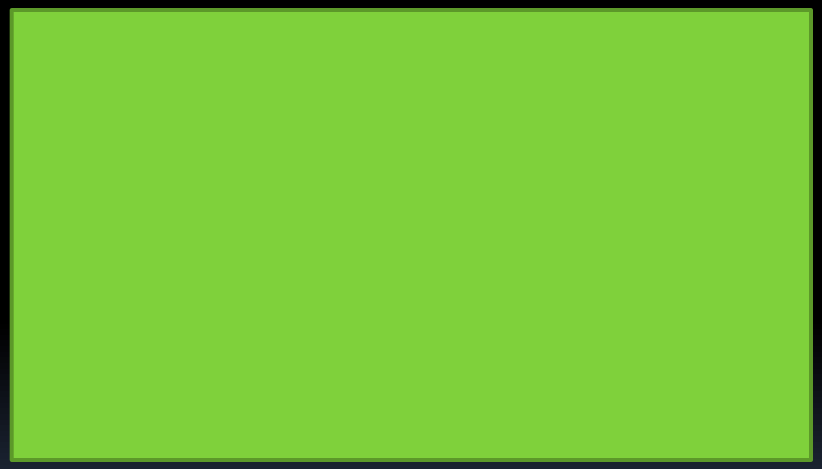

Периметр

– это сумма длин всех сторон.

Противоположные стороны прямоугольника равны.

Все углы у прямоугольника прямые.

Геометрический материал:

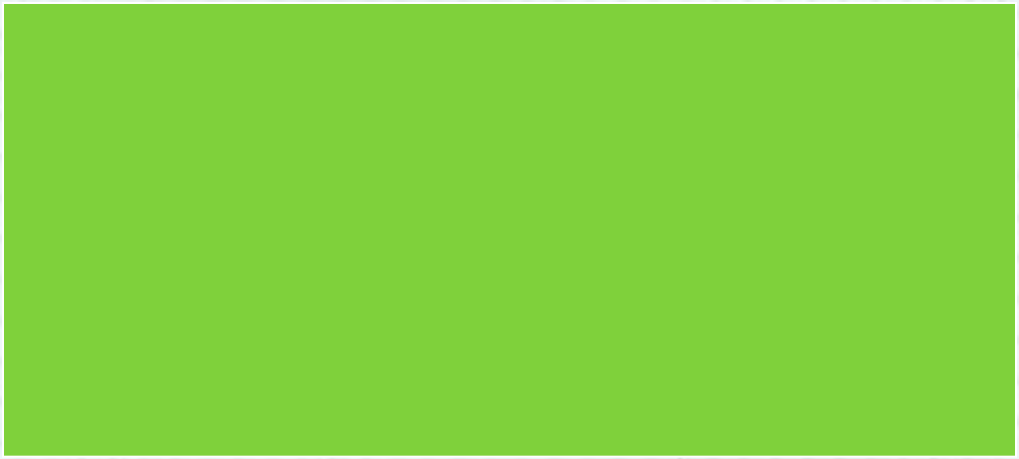

Перед вами не простой четырехугольник, а выкройка для салфетки, которую можно подарить бабушке или маме. Сколько кружева нужно купить на одну салфетку? Сможем ли мы рассчитать, сколько нужно кружева?

10 м

5 м

P =10+5+10+5=	30	м

P =10+10+5+5=	30	м

10 м

5 м

5 м

P =а+в+а+в

Физминутка

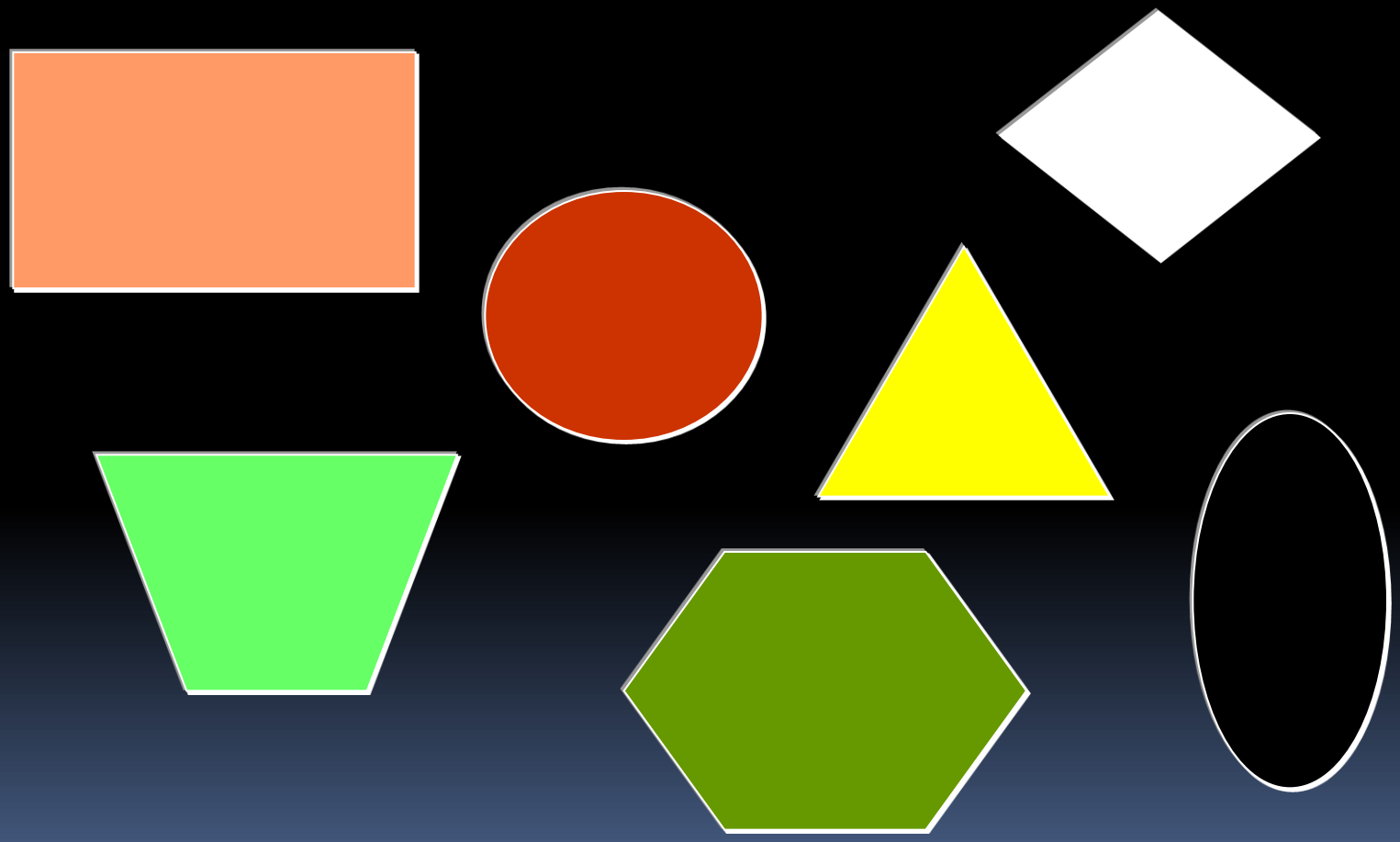

Домашнее задание:

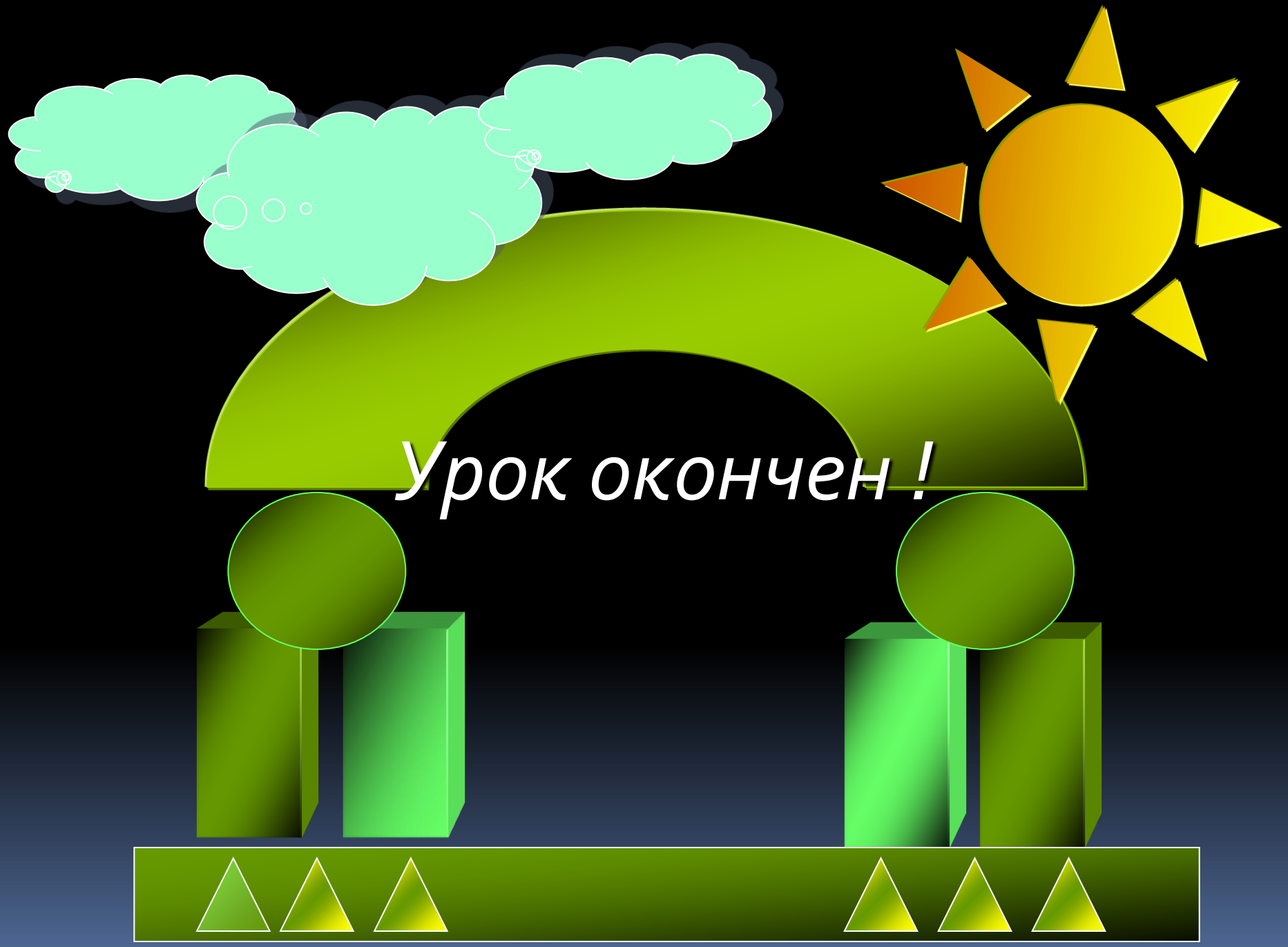

Т с.27 № 3, 4

Урок окончен !